Paco le chevalier doit sauver la princesse en évitant des dragons.

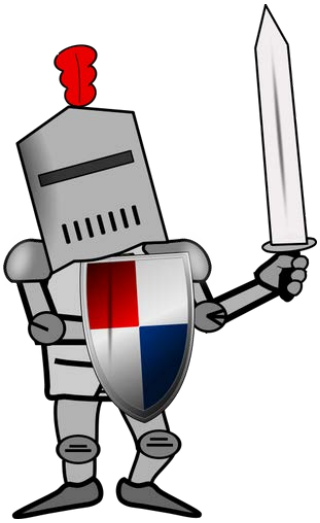

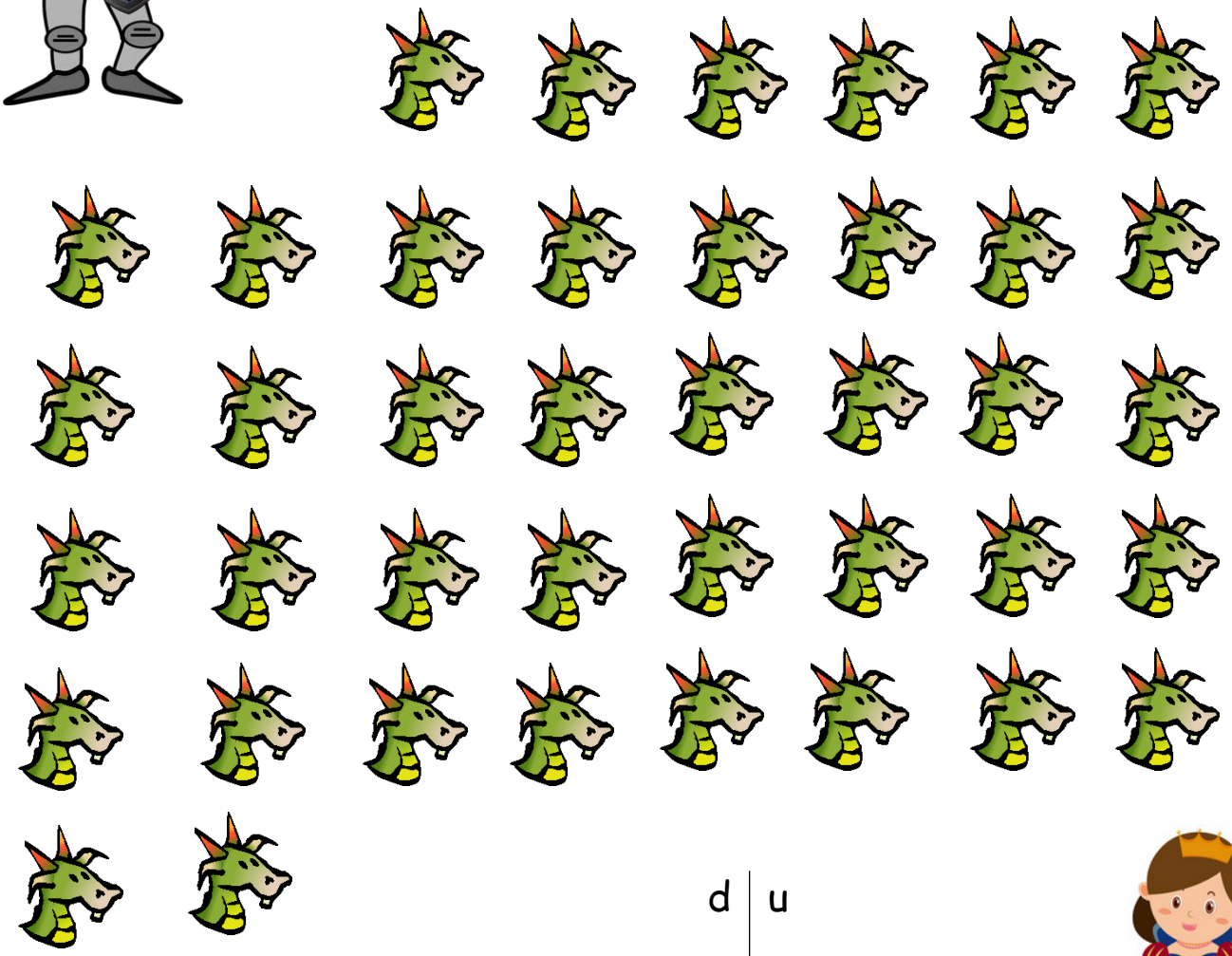

Combien de dragons ont attaqué Paco ?

Fais des paquets de 10 pour trouver nombre.

d	u

Paco a combattu _____dragons.

Bravo ! !

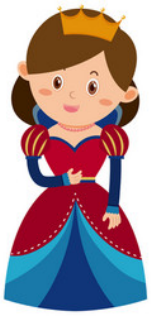